Aufgaben zur Variantenberechnung Blatt 24

Aufgabe 1

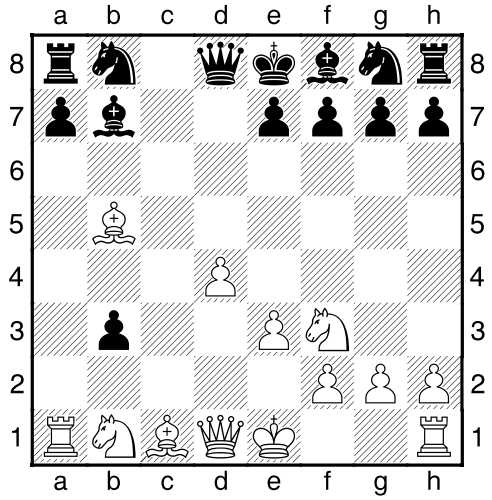

Wie soll Schwarz am Zuge auf das Schach reagieren?.

Aufgabe 2

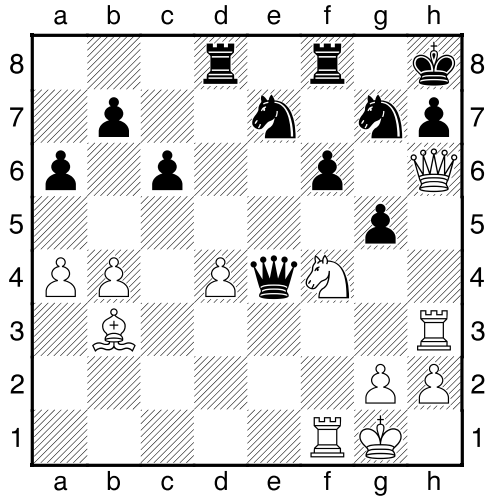

Weiß am Zuge.

Aufgabe 3

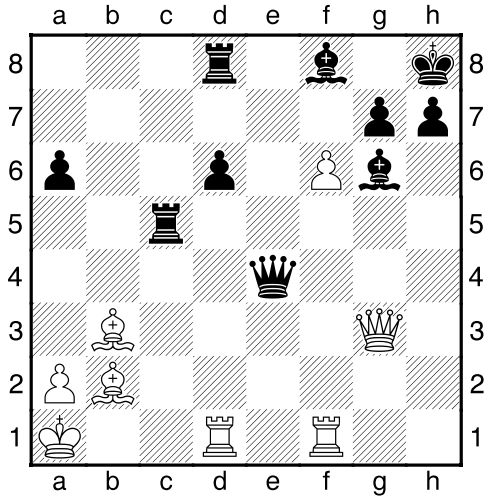

Weiß am Zuge.

Aufgabe 4

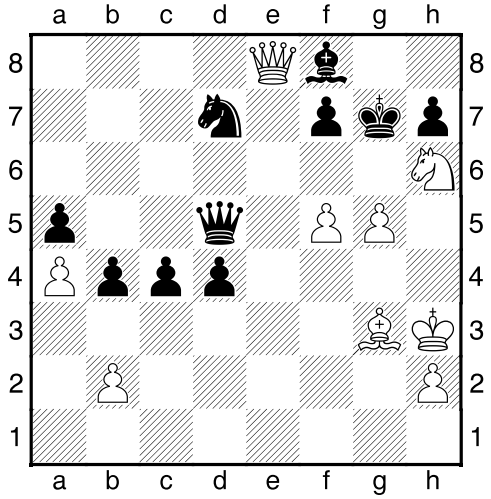

Schwarz am Zuge.