Endspiel Aufgaben Blatt 25

Analysiere die folgenden Endspielstellungen!

Aufgabe 1

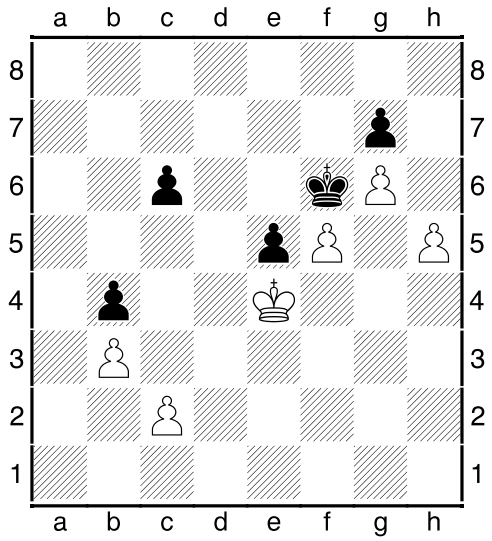

Weiß am Zuge.

Aufgabe 2

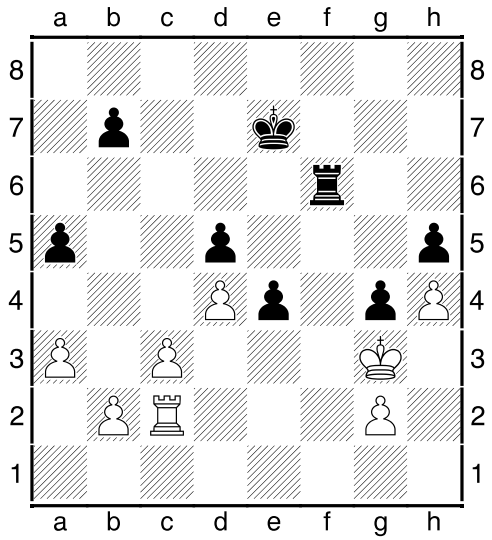

Soll Weiß am Zuge mit Tf2 den Übergang ins Bauernendspiel anbieten?

Aufgabe 3

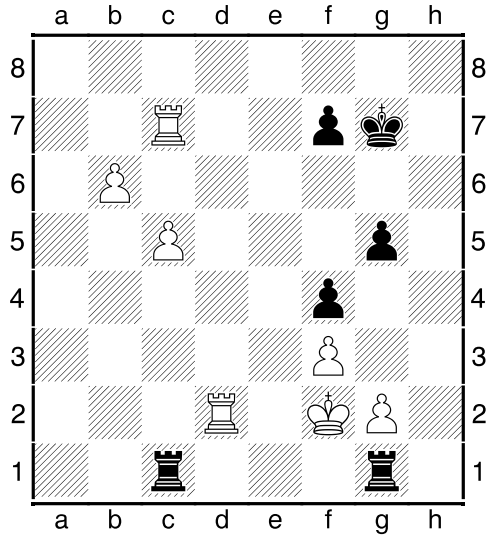

Weiß am Zuge.

Aufgabe 4

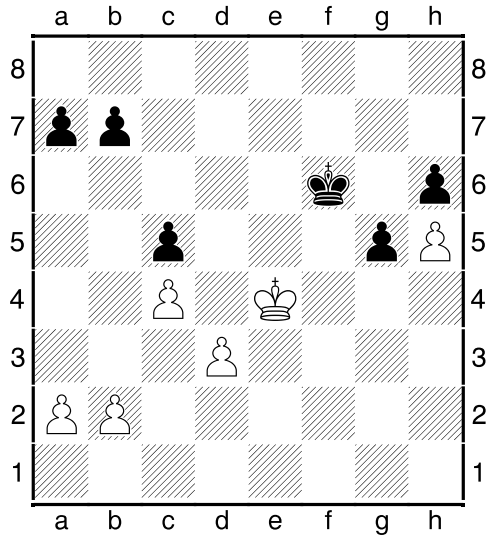

Schwarz am Zuge.