Endspiel Aufgaben Blatt 19

Analysiere die folgenden Endspielstellungen!

Aufgabe 1

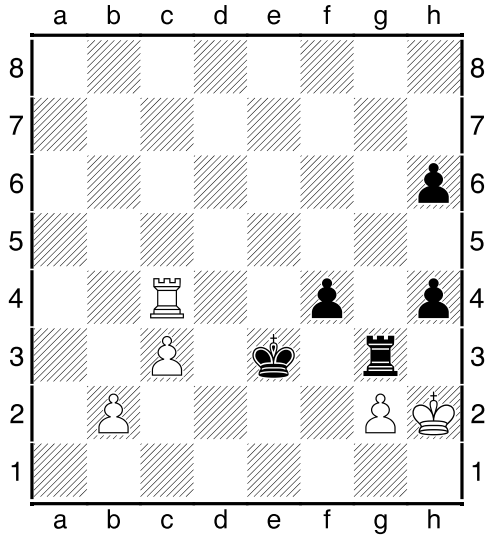

Weiß am Zuge.

Aufgabe 3

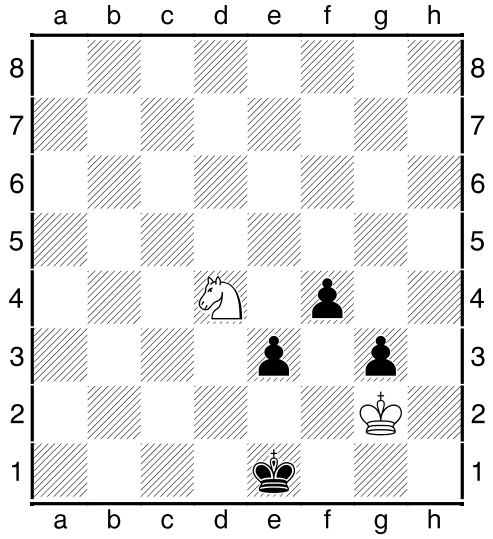

Schwarz am Zuge.

Aufgabe 2

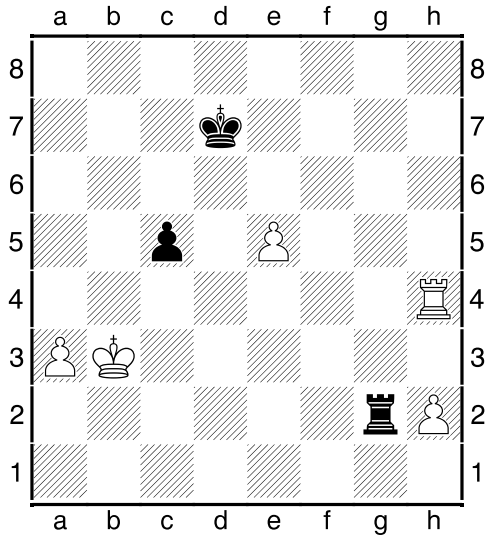

Schwarz am Zuge.

Aufgabe 4

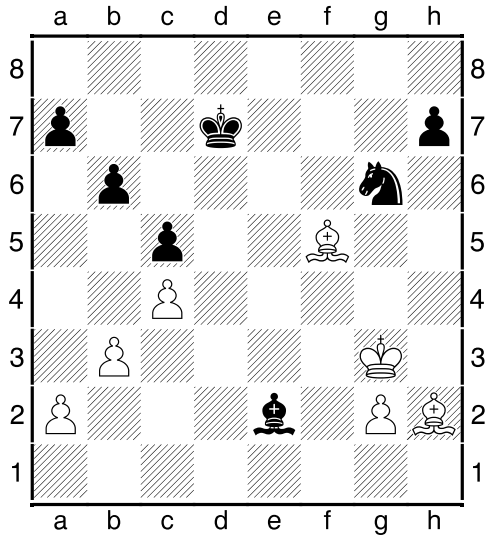

Schwarz am Zuge.