Aufgaben zur Variantenberechnung Blatt 17

Aufgabe 1

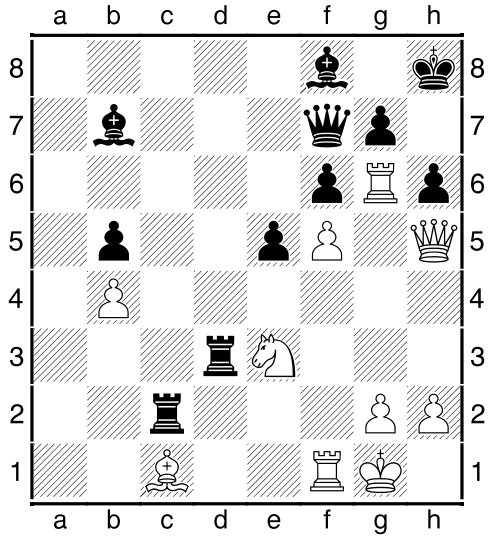

Schwarz am Zuge.

Aufgabe 3

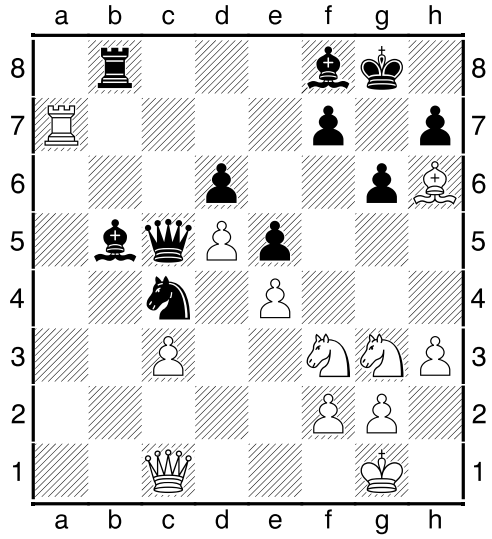

Weiß am Zuge.

Aufgabe 2

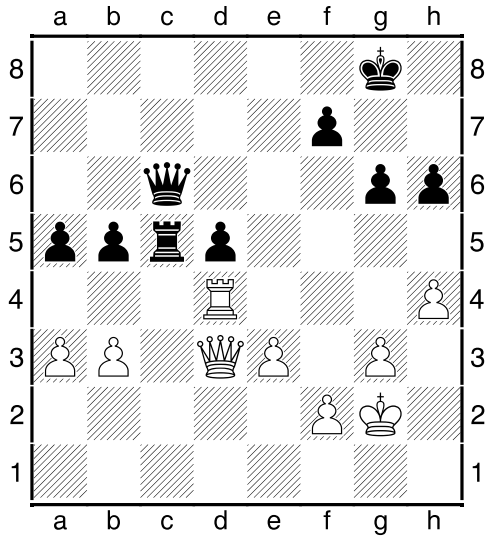

Weiß am Zuge.

Aufgabe 4

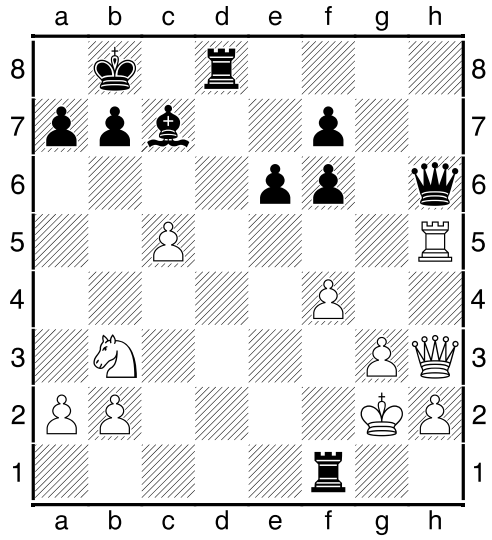

Schwarz am Zuge.