Endspiel Aufgaben Blatt 16

Analysiere die folgenden Endspielstellungen!

Aufgabe 1

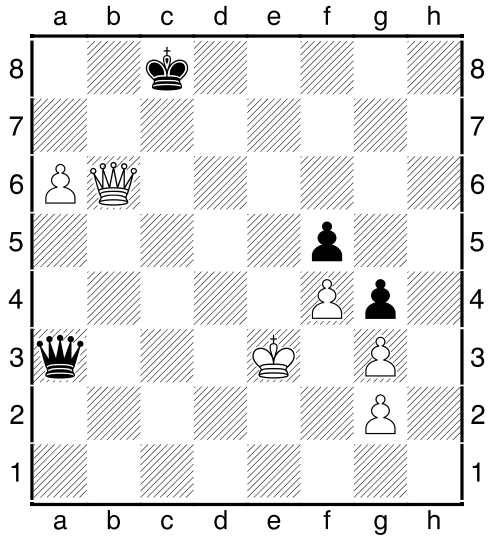

Weiß am Zuge.

Aufgabe 3

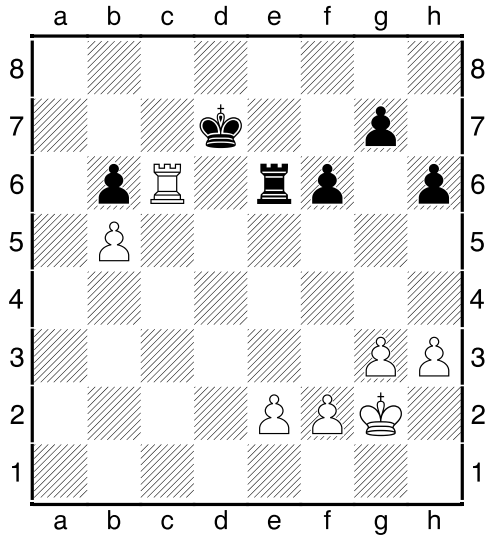

Soll Weiß am Zuge ins Bauernendspiel gehen?

Aufgabe 2

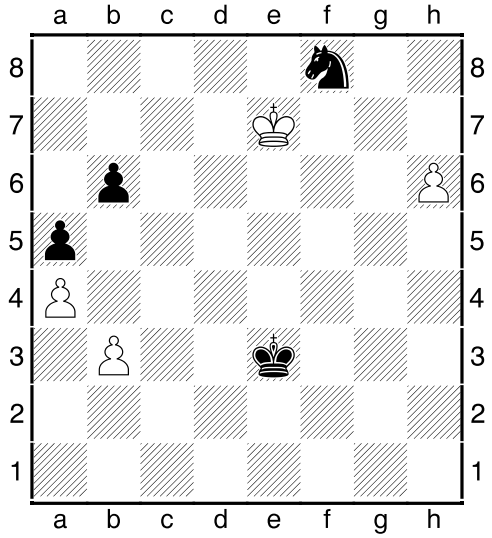

Schwarz am Zuge.

Aufgabe 4

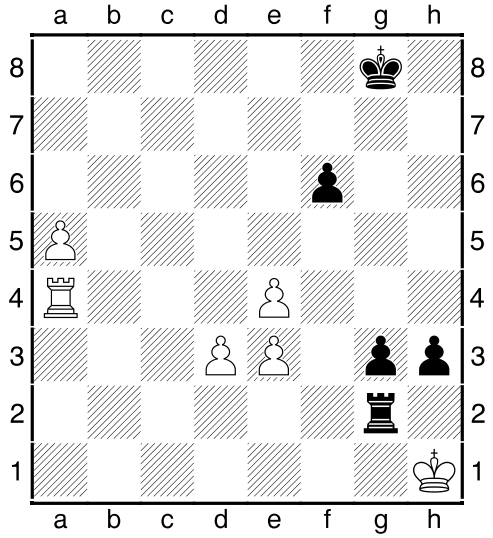

Weiß am Zuge.