Aufgaben zur Variantenberechnung Blatt 14

Aufgabe 1

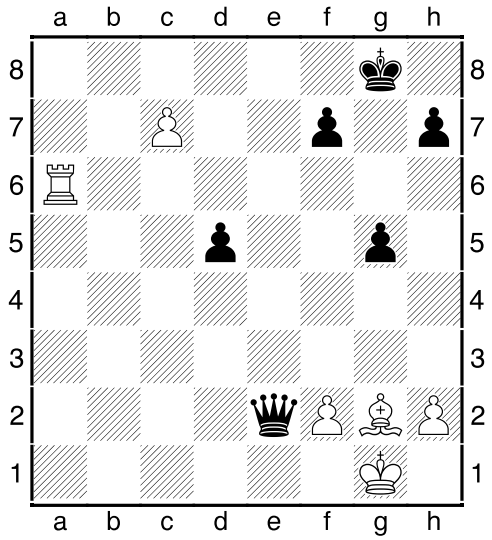

Schwarz am Zuge.

Aufgabe 3

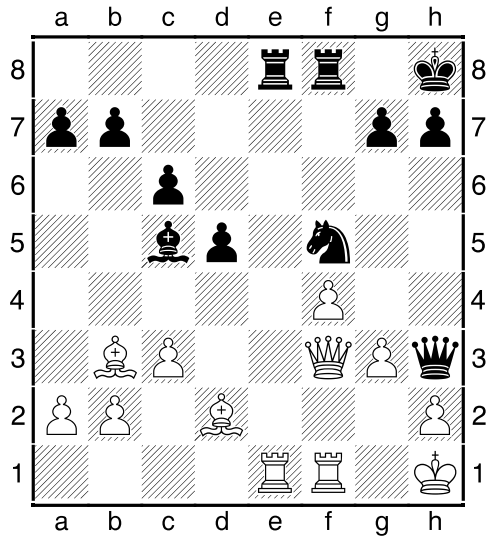

Schwarz am Zuge.

Aufgabe 2

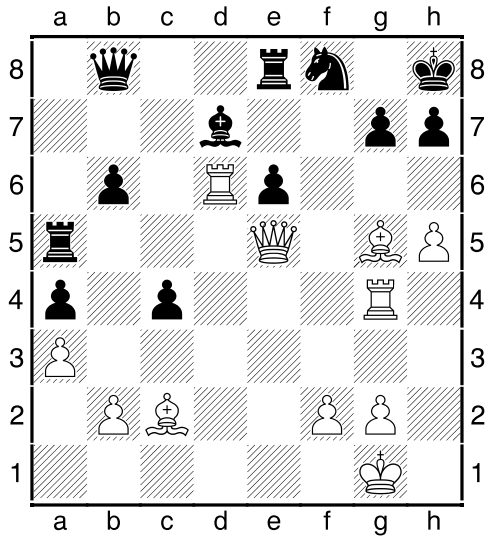

Weiß am Zuge.

Aufgabe 4

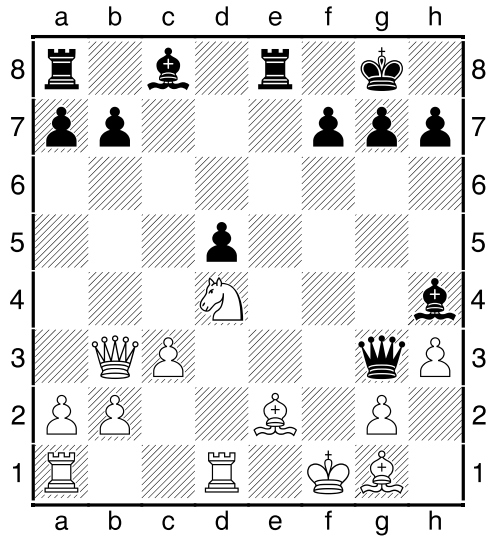

Schwarz am Zuge.