Endspiel Aufgaben Blatt 11

Analysiere die folgenden Endspielstellungen!

Aufgabe 1

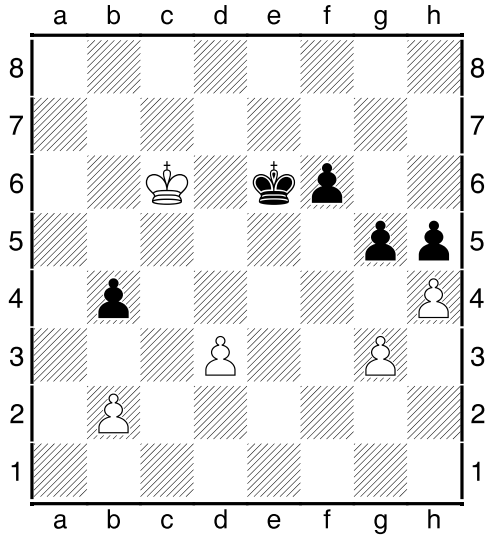

Schwarz am Zuge.

Aufgabe 3

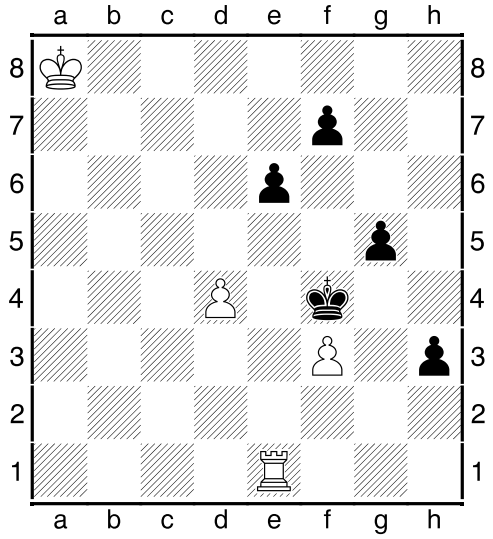

Weiß am Zuge.

Aufgabe 2

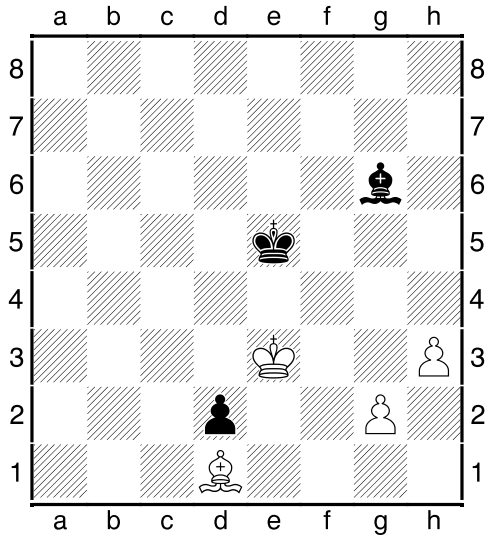

Weiß am Zuge.

Aufgabe 4

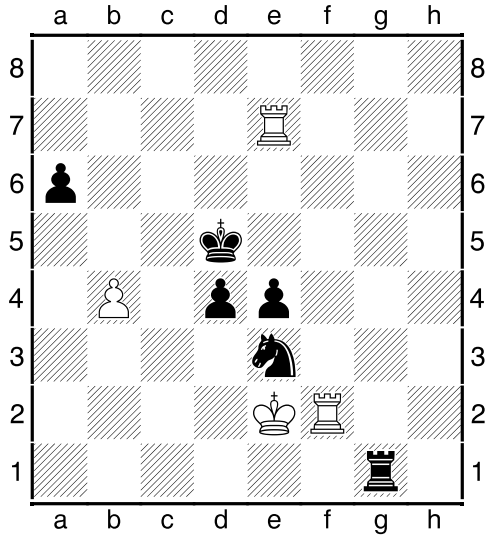

Weiß am Zuge.