Aufgaben zur Variantenberechnung Blatt 12

Aufgabe 1

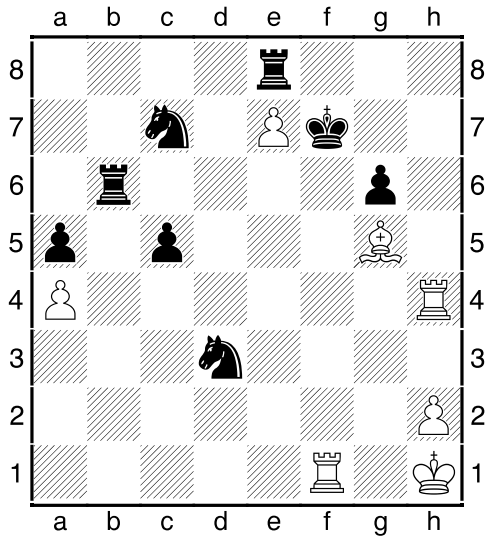

Wohin soll der schwarze König?

Aufgabe 2

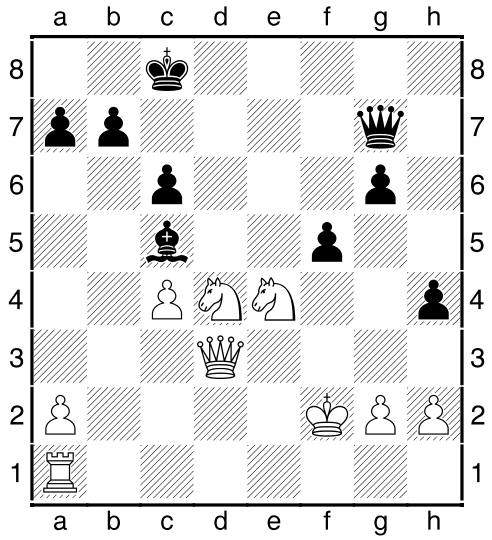

Wo und wie soll Schwarz am Zuge nehmen?

Aufgabe 3

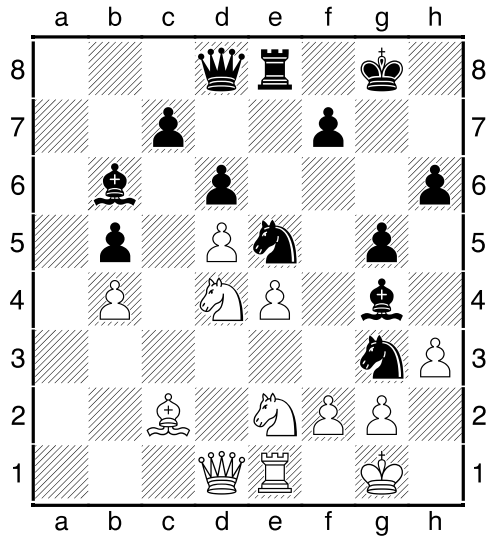

Soll Weiß am Zuge auf g3 oder g4 nehmen?

Aufgabe 4

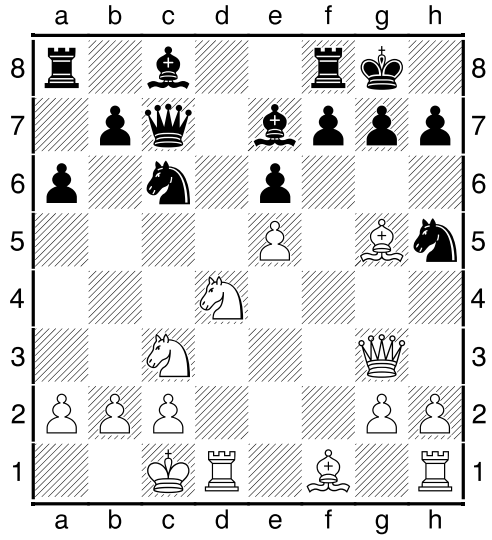

Wie soll Weiß am Zuge auf den Angriff auf seine Dame reagieren?